❶ Observe bien les dessins. La lampe représente le Soleil. La gommette représente une personne qui habite en France, comme toi !
Complète avec « jour » ou « nuit ».

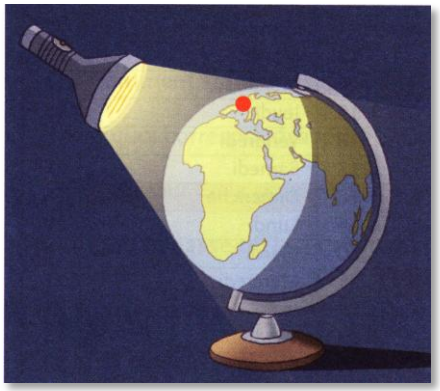

Il fait .

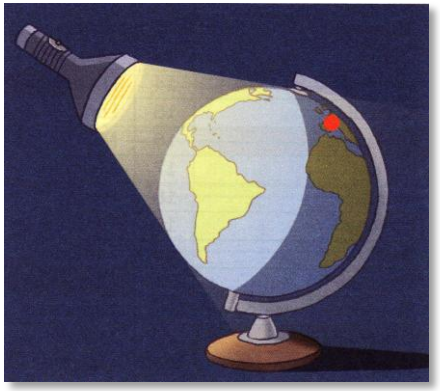

Il fait .

❷ Complète avec les mots qui manquent : nuit, matin, après-midi
Puis colorie la nuit en bleu et la journée en jaune.
Enfin, colle les étiquettes au bon endroit.

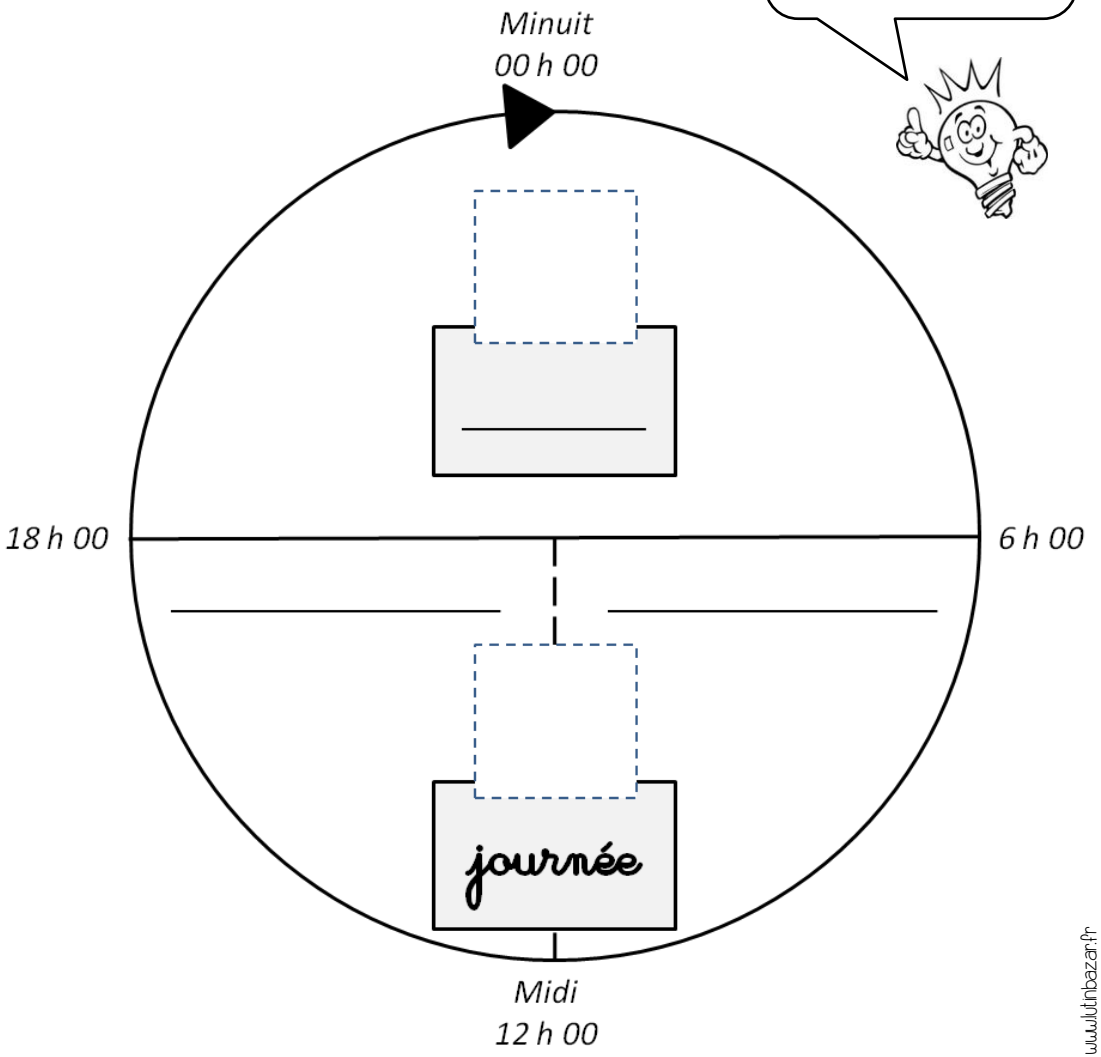

La Terre fait un tour sur elle-même en 1 jour.
1 jour = 24 heures

Images : *Les cahiers de la luciole CE1*, Hatier

www.lutinbazar.fr

Observe bien les images et colle les étiquettes au bon endroit.

1

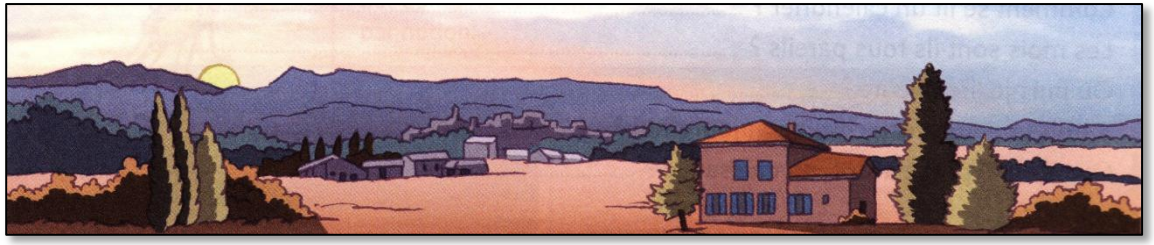

2

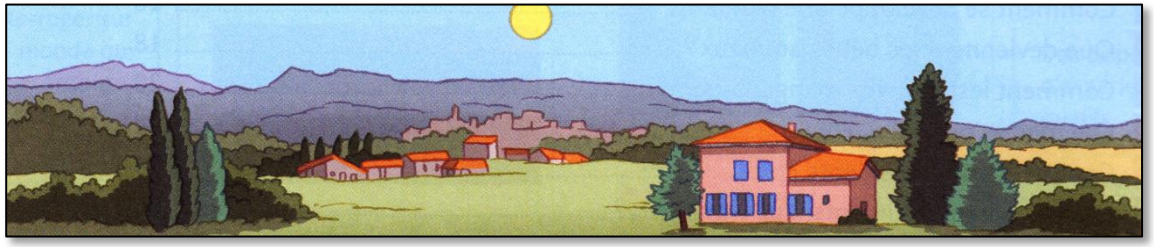

3

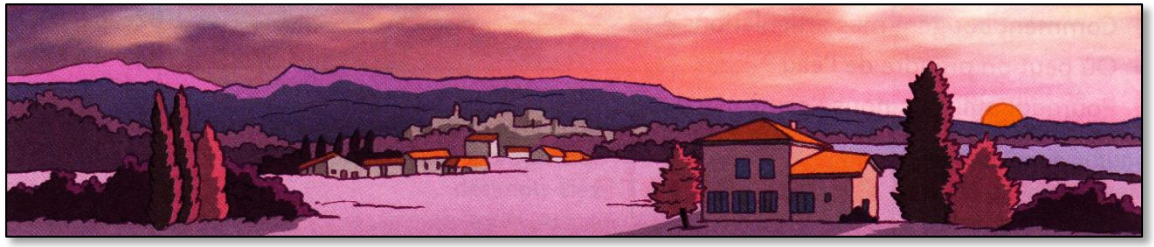

4

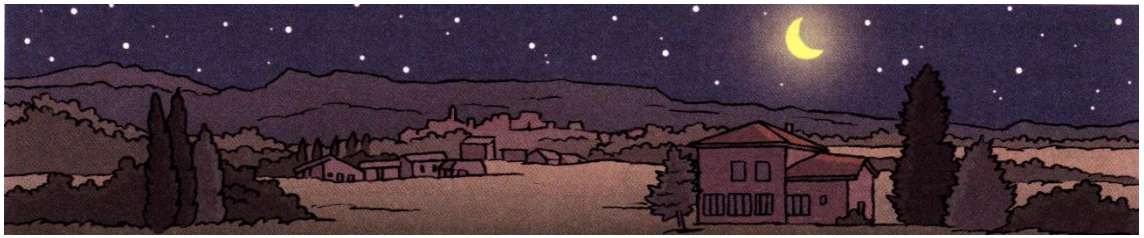

Images : *Les cahiers de la luciole CE1*, Hatier
www.lutinbazar.fr

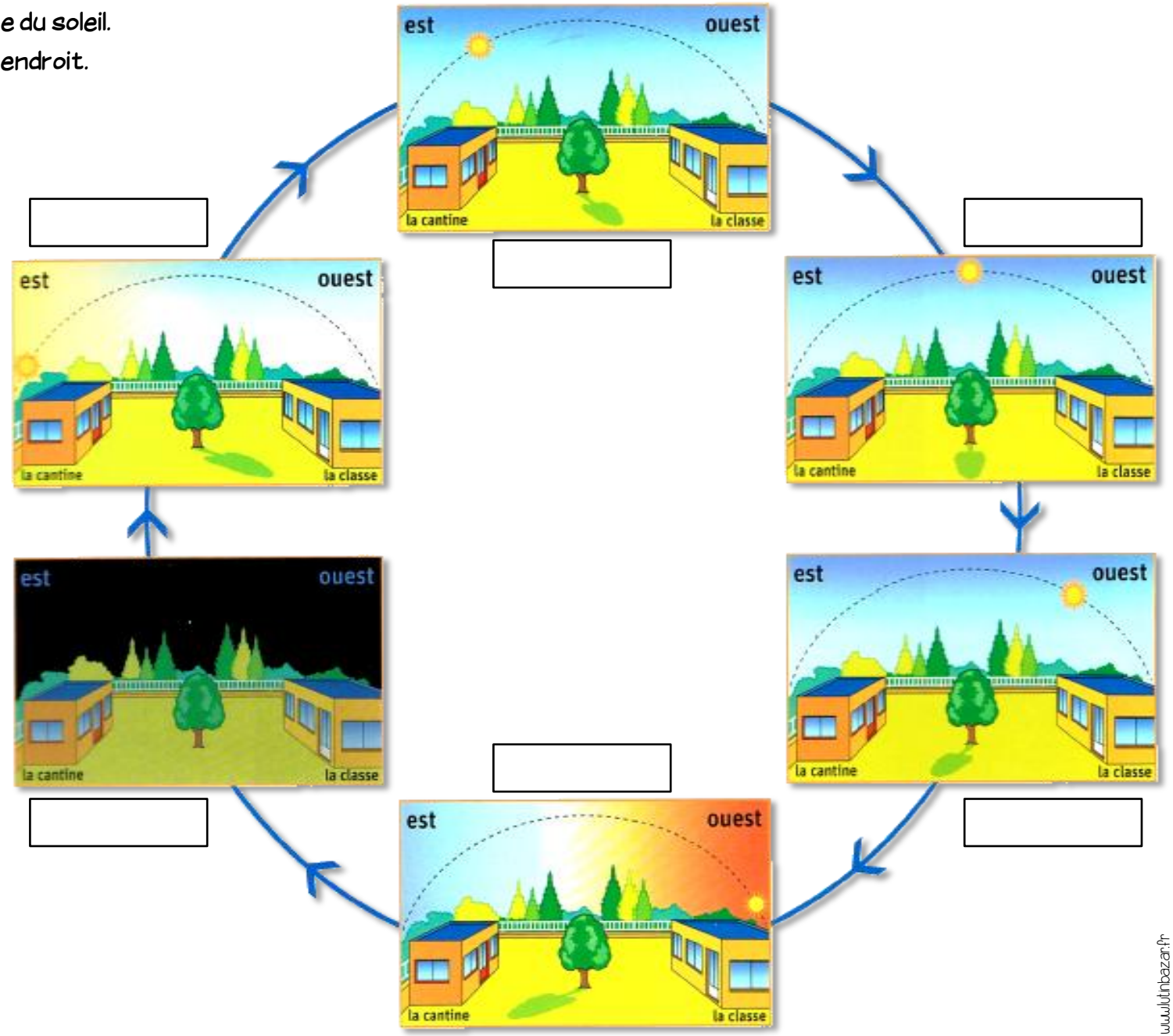

Voici un schéma de la course du soleil.
Colle les étiquettes au bon endroit.

Réponds oralement aux questions :

① De quel côté de la cour le Soleil se lève-t-il ?

② A quel moment de la journée le Soleil est-il le plus haut dans le ciel ?

③ De quel côté de la cour le Soleil se couche-t-il ?

www.lutinbazar.fr

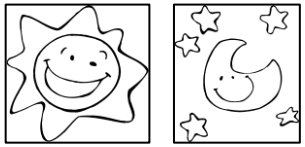

Etiquettes pour la fiche 1

Etiquettes pour la fiche 2

Midi

L'aube
(le lever du soleil)

Le crépuscule
(le coucher du soleil)

Minuit

Etiquettes pour la fiche 3

midi	aube
matin	après-midi
nuit	crépuscule

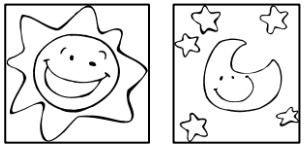

Etiquettes pour la fiche 1

Etiquettes pour la fiche 2

Midi

L'aube
(le lever du soleil)

Le crépuscule
(le coucher du soleil)

Minuit

Etiquettes pour la fiche 3

midi	aube
matin	après-midi
nuit	crépuscule

www.lutinbazar.fr