❶ Ecris la position de chaque enfant.

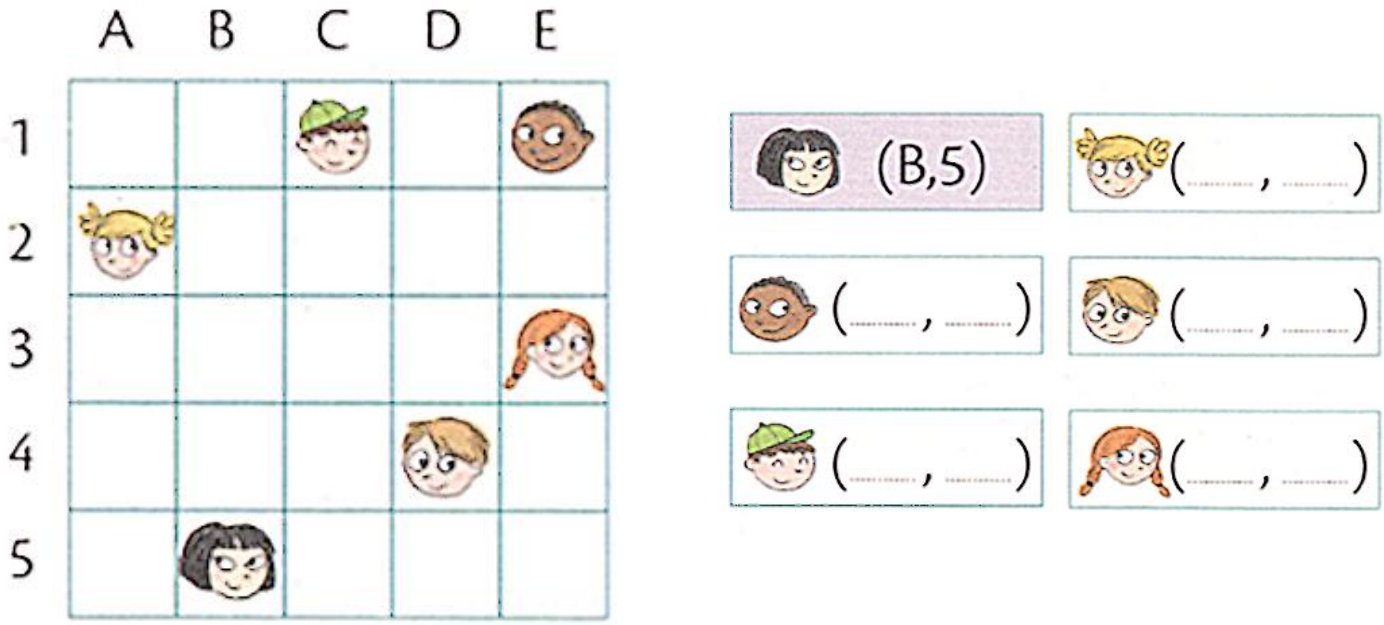

❷ Dessine les formes sur le quadrillage.

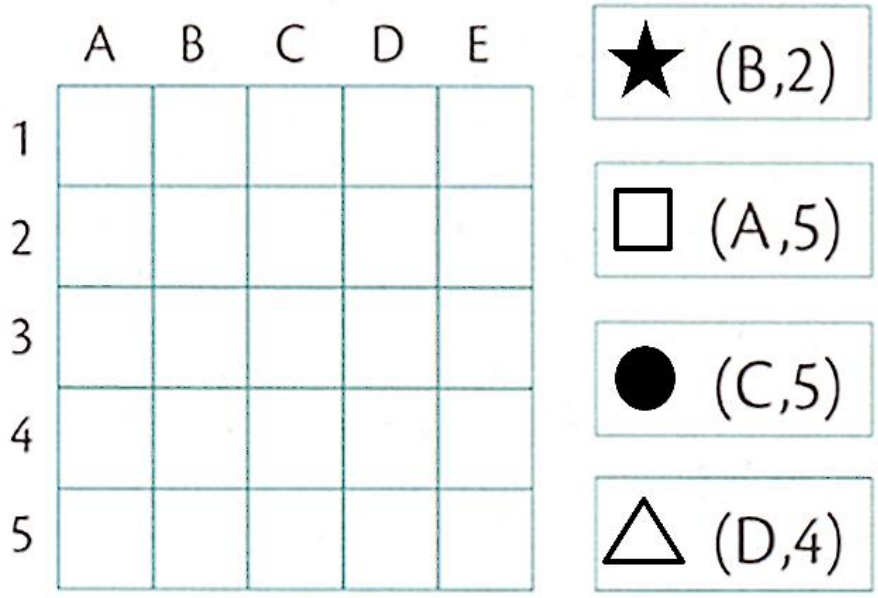

❸ Code les 2 parcours.

Départ	Parcours	Arrivée
★		●

Départ	Parcours	Arrivée
□		△

Source : *Maths tout terrain CE1*, Bordas
www.lutinbazar.fr

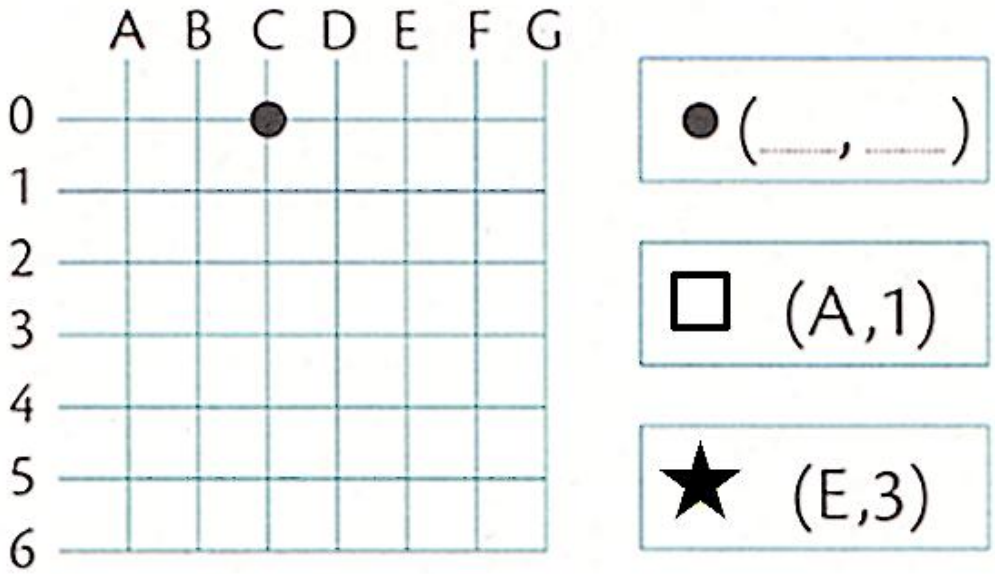

❶ Complète et dessine les formes sur le quadrillage.

❷ Entoure le parcours qui permet d'aller de ● à □.

Départ	Parcours	Arrivée
●	→ → ↑	□

ou

Départ	Parcours	Arrivée
●	← ↓ ←	□

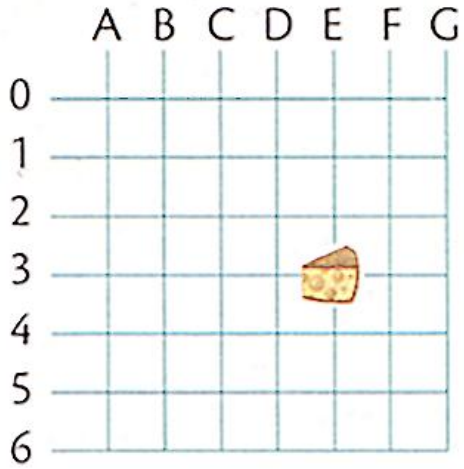

❸ Retrouve le point de départ de la souris sur le quadrillage et marque-le d'un point bleu. Puis complète le tableau.

	Départ	Parcours	Arrivée
	(..., ...)	← ↓ ←	

Source : *Maths tout terrain CE1*, Bordas
www.lutinbazar.fr

❶ Reproduis la figure sur le quadrillage de droite.

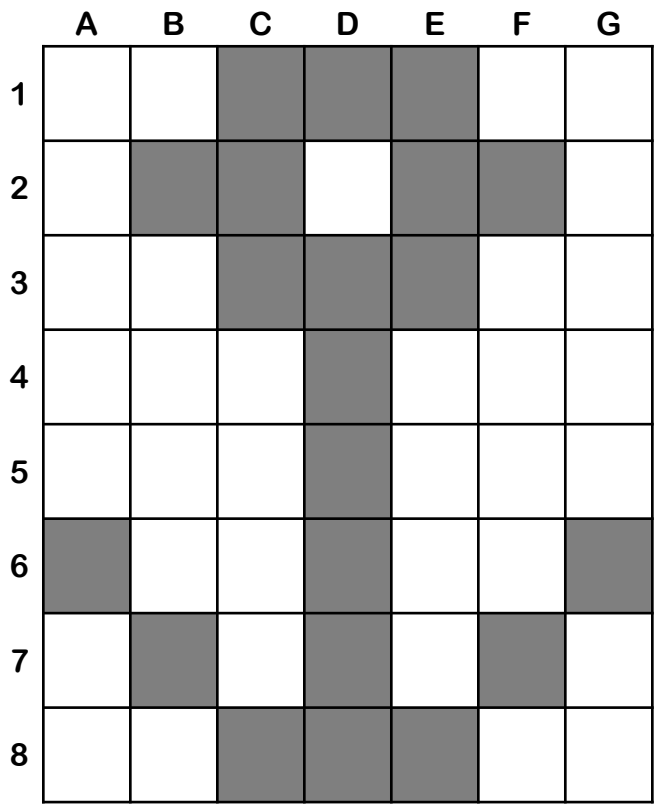

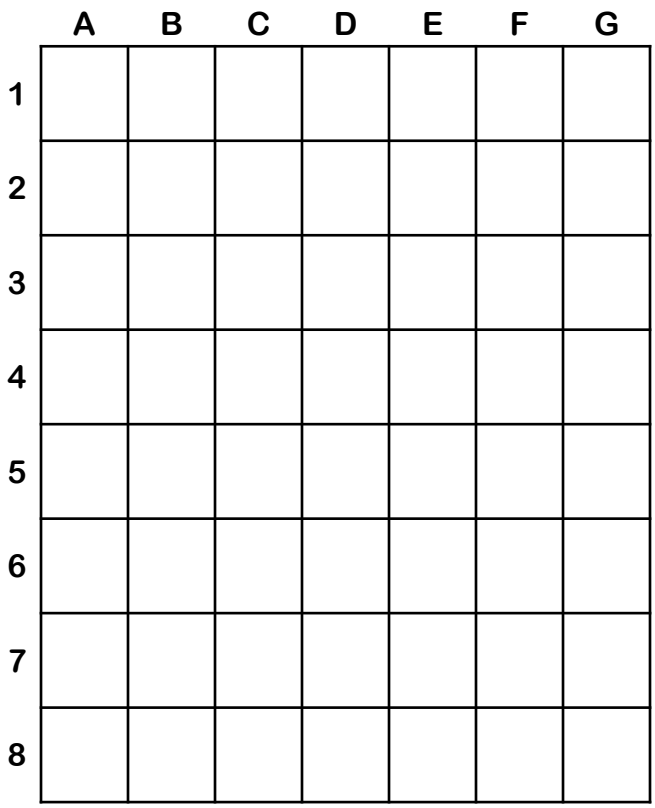

❷ Reproduis la figure sur le quadrillage de droite.

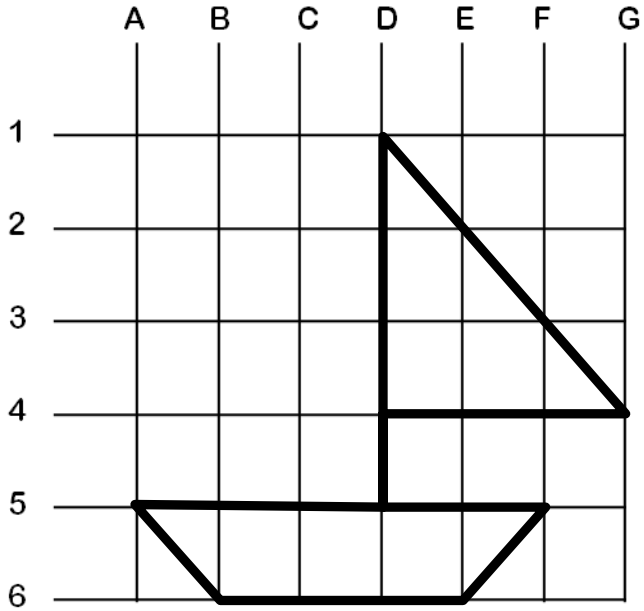

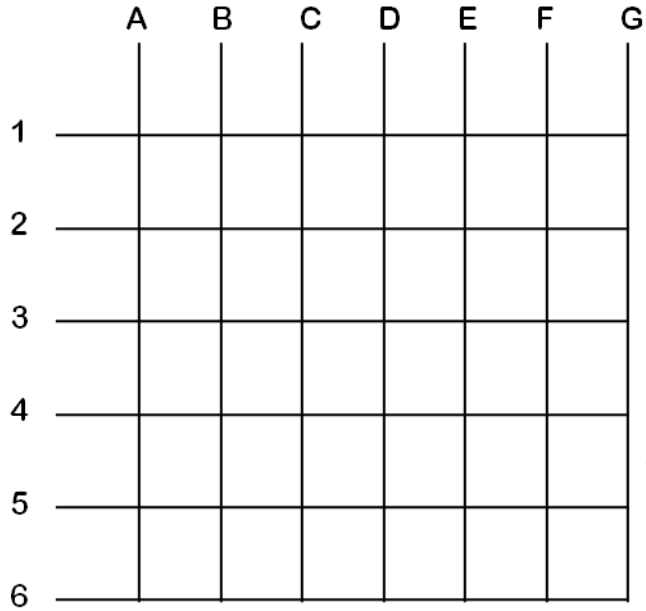

www.lutinbazar.fr

Modèle

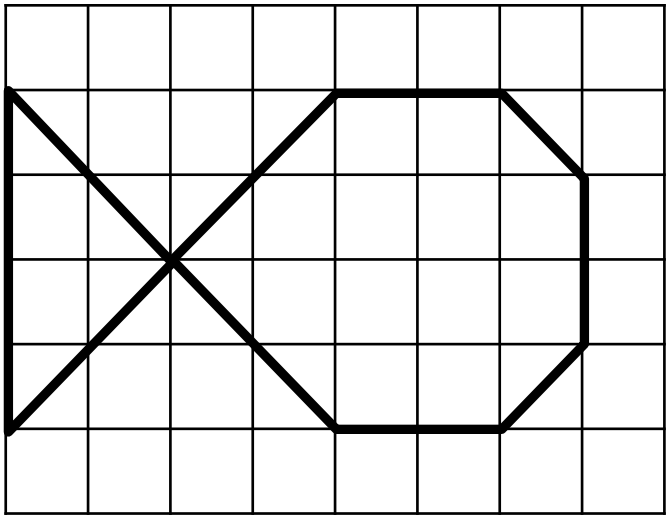

1 Réduis le modèle.

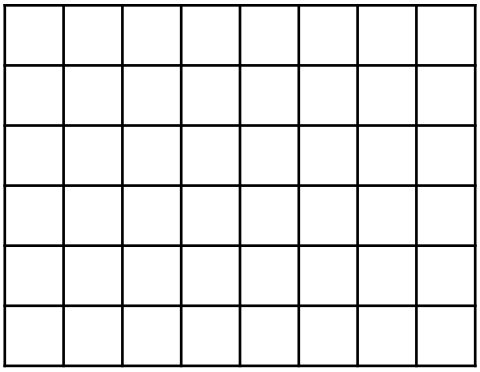

2 Agrandis le modèle.

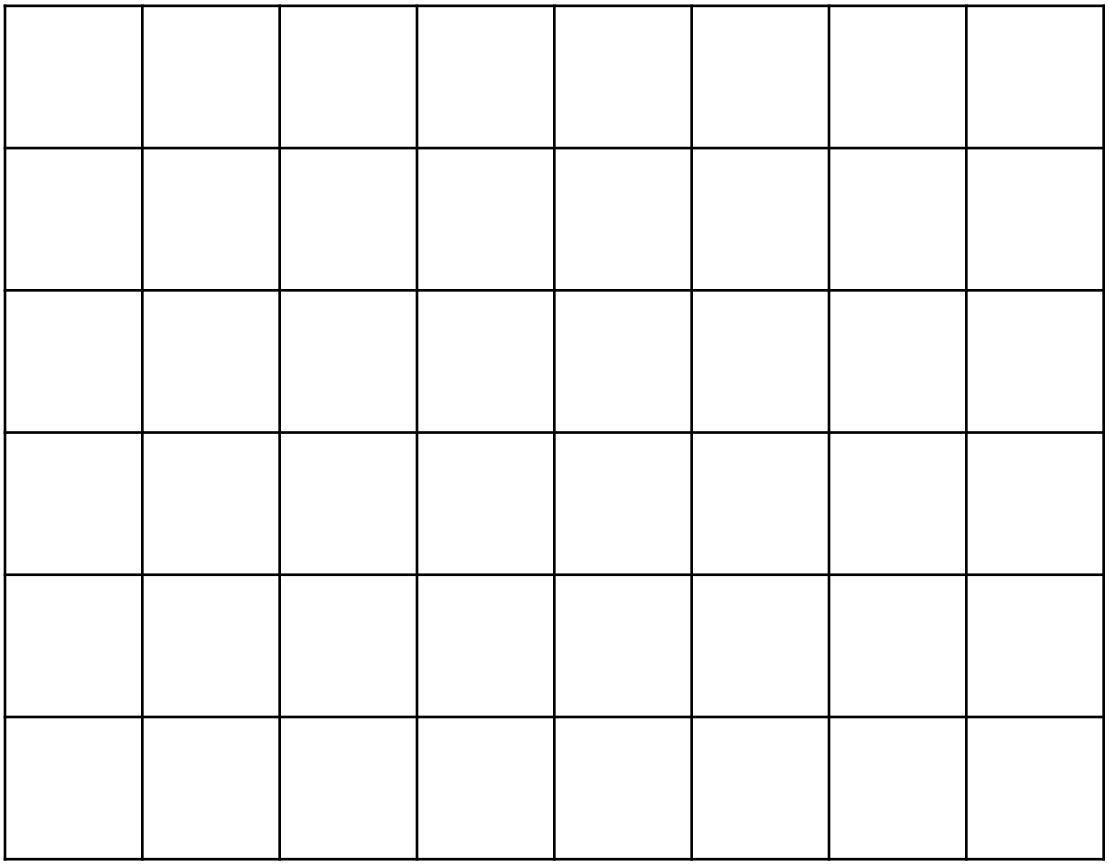

www.lutinbazar.fr

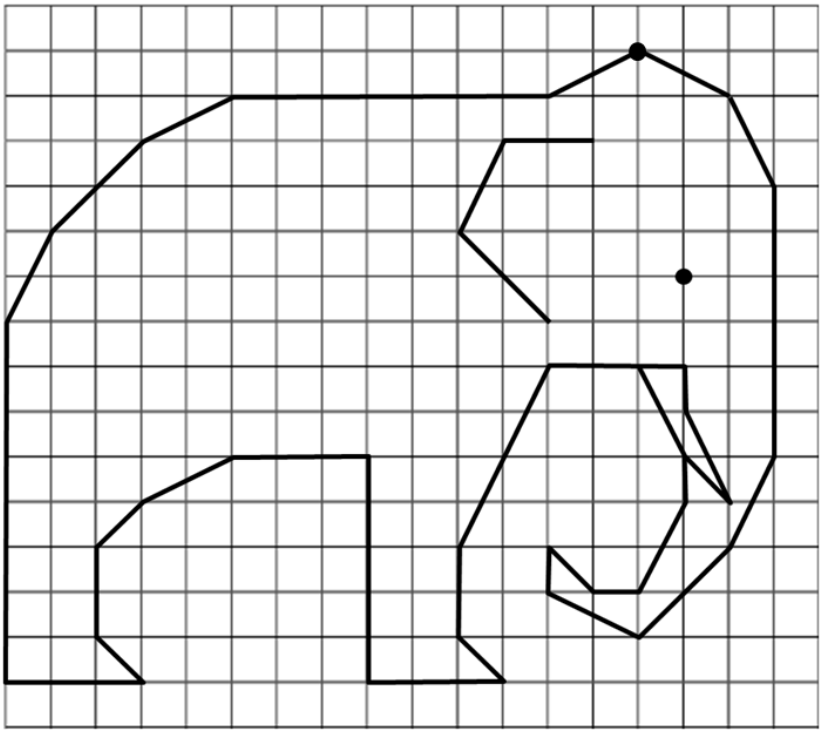

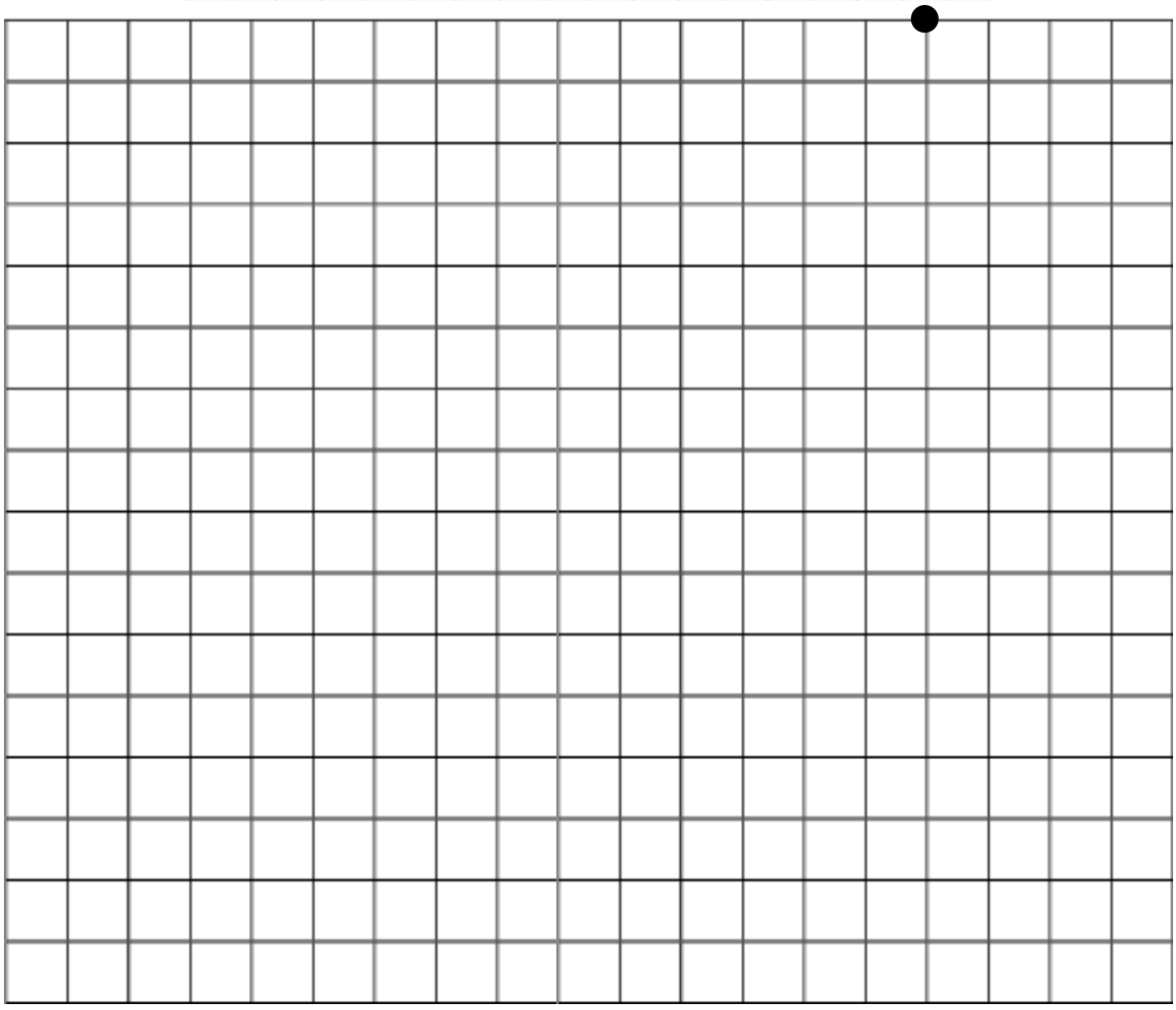

Reproduis la figure sur le quadrillage, à partir du point noir.

Source : dessin réalisé à partir du modèle de efka.fr
www.lutinbazar.fr

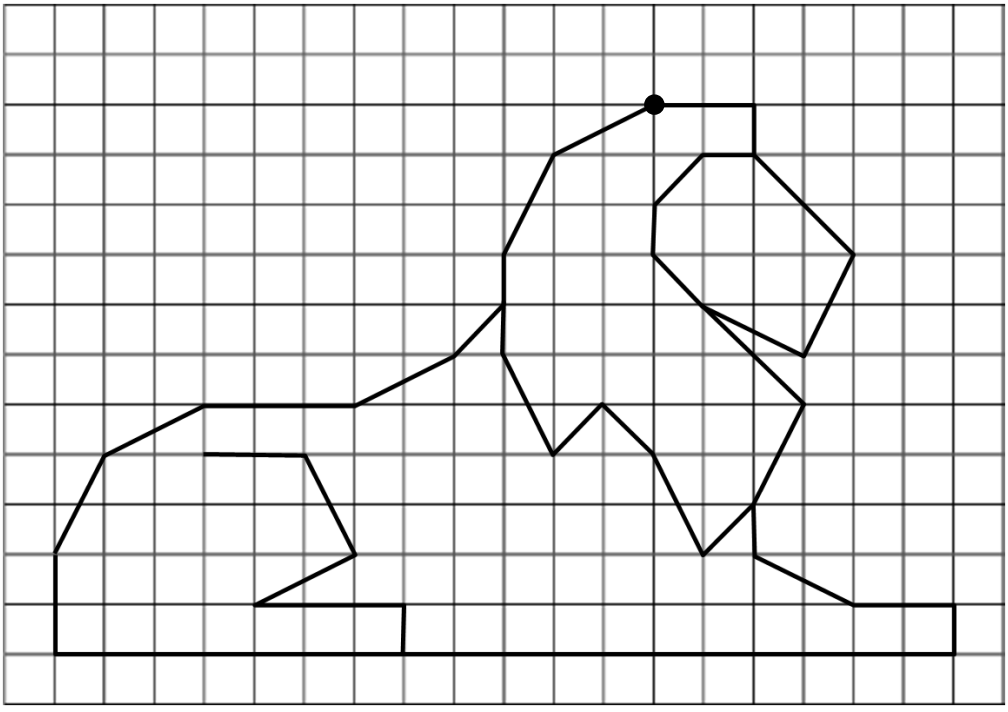

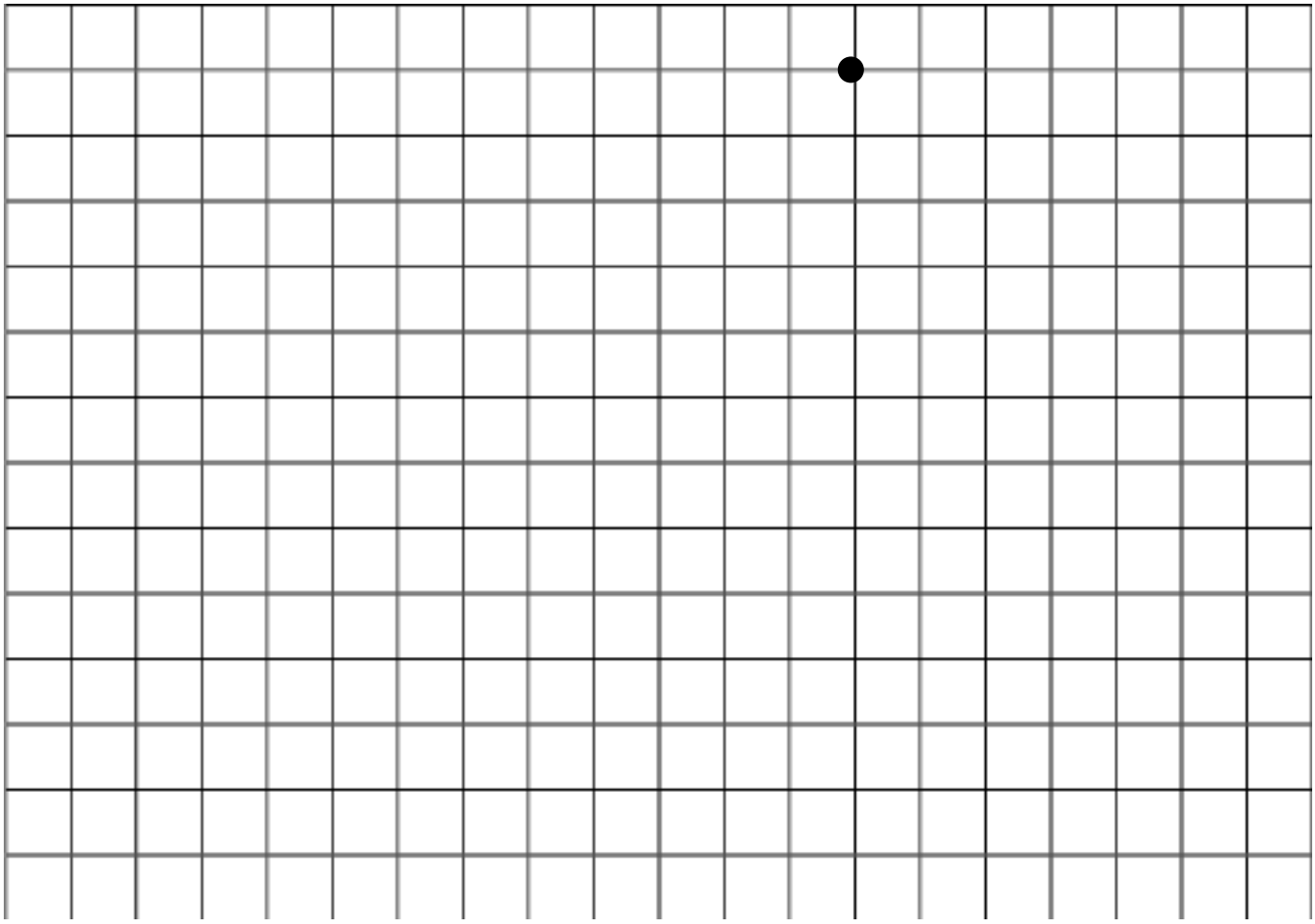

Reproduis la figure sur le quadrillage, à partir du point noir.

Source : dessin réalisé à partir du modèle de efka.fr
www.lutinbazar.fr